ΟΝΟΜΑ_____

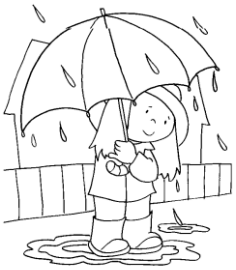

Γεωμετρικά σχήματα και στερεά

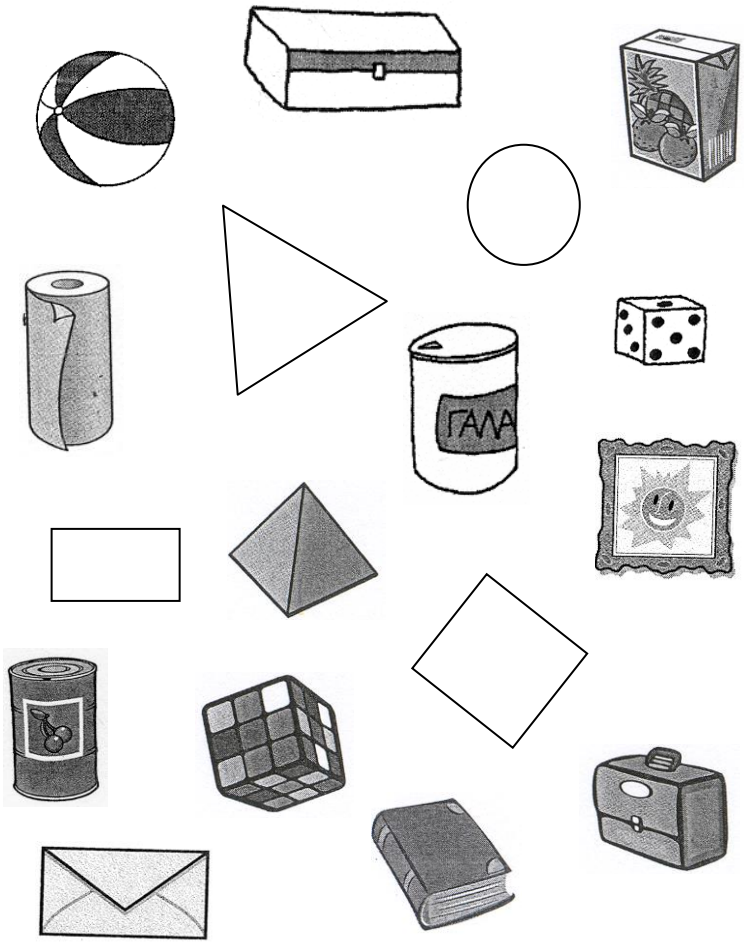

☛ Ένωσε με μια γραμμή αυτά που μοιάζουν με τα σχήματα ή τα στερεά:

ΣΧΗΜΑΤΑ
τετράγωνο
κύκλος
τρίγωνο
ορθογώνιο

ΣΤΕΡΕΑ
κύβος
σφαίρα
πυραμίδα
ορθογώνιο
κύλινδρος

☛ Χρωμάτισε με το ίδιο χρώμα τα ίδια σχήματα που βρίσκεις σε κάθε σχέδιο:

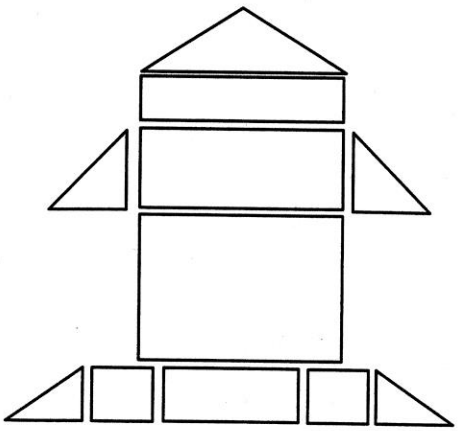

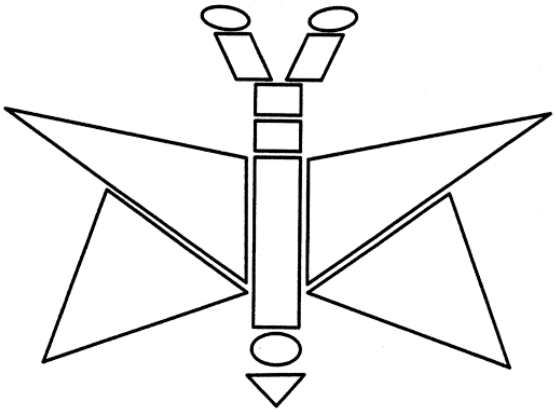

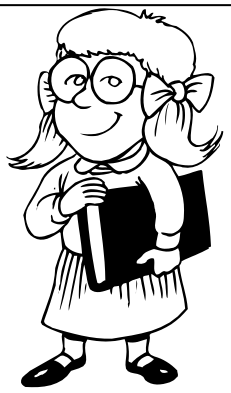

☛ **Χρωμάτισε** **όσα σχήματα είναι ίδια με το πρώτο:**

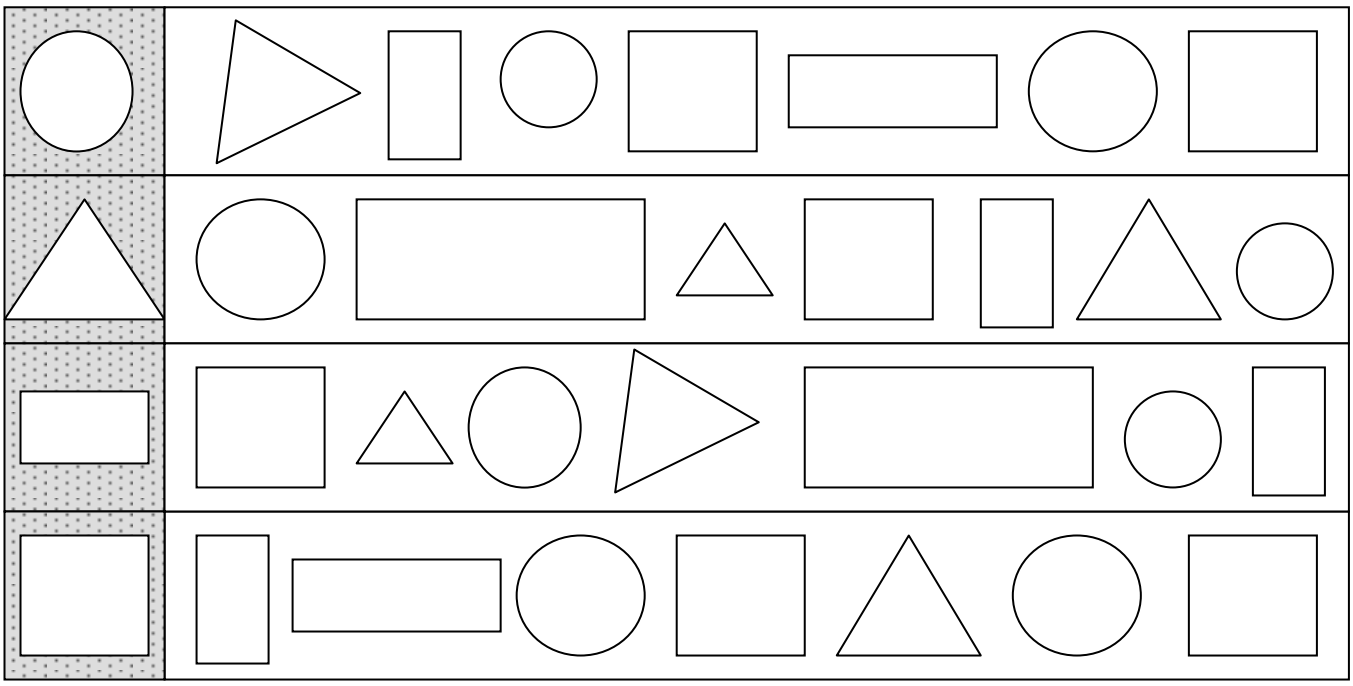

☛ **Κύκλωσε** **όσα στερεά είναι ίδια με το πρώτο:**

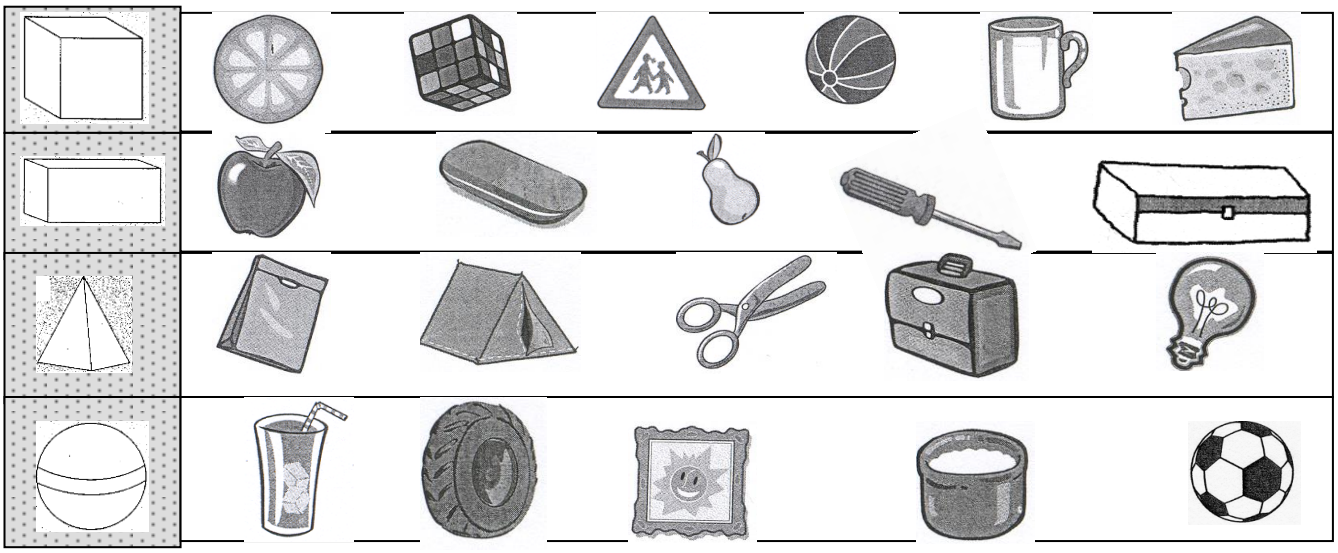

☛ **Χρωμάτισε όπου…….**

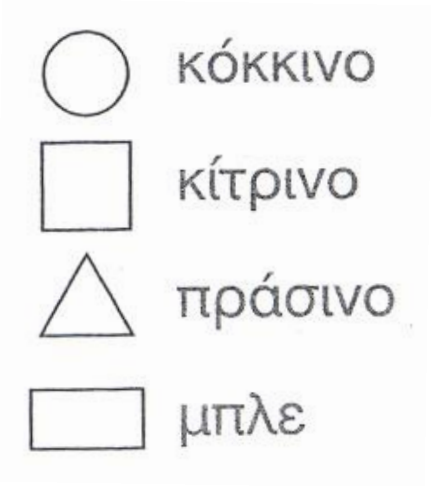

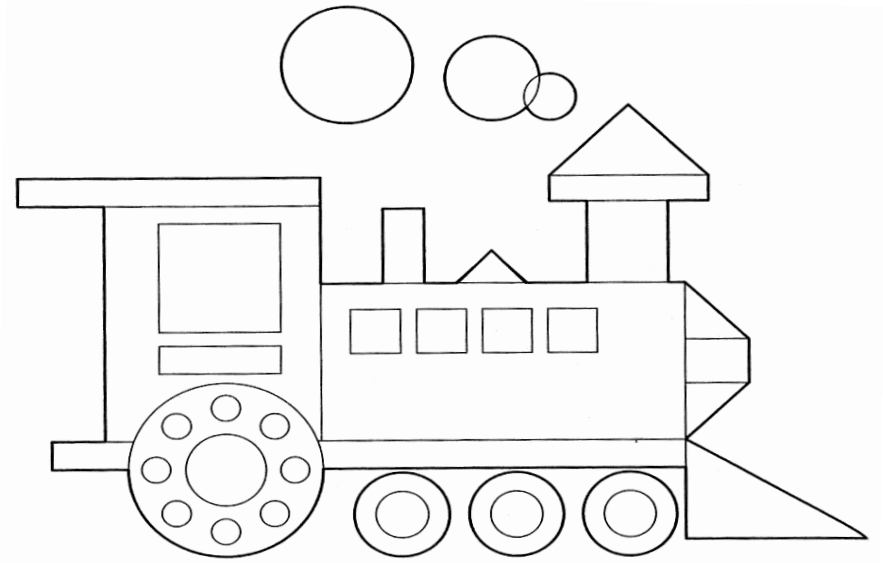